Leyendo un Gráfico de Barras Nombre:

Resuelve cada problema.

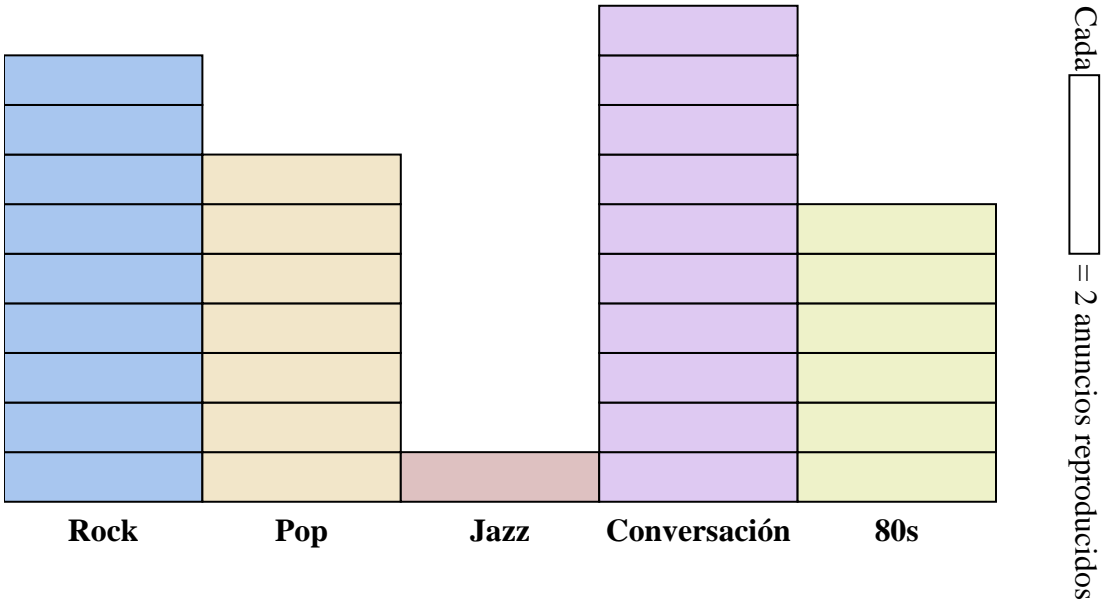

1) ¿Cuántos anuncios más tenía la estación Rock que la estación Pop?

2) ¿Qué estación tenía la mayoría de los anuncios?

3) ¿Qué estación tenía la menor cantidad de anuncios?

4) ¿Cuál es el número total de anuncios en todas las estaciones?

5) Hubo un menor número de anuncios en la estación Conversación o la estación Jazz?

6) ¿Hubo más anuncios en la estación Jazz o la estación Rock?

7) ¿Qué estación tenía exactamente 14 anuncios?

8) ¿Cuántos anuncios estaban en la estación 80s?

9) ¿Cuál es el número total de anuncios en la estación Conversación y la estación Rock?

10) ¿Cuál es la diferencia en el número de anuncios en la estación 80s y en la estación Pop?

Respuestas

1. _____
2. _____
3. _____
4. _____
5. _____
6. _____
7. _____
8. _____
9. _____
10. _____

1-10	90	80	70	60	50	40	30	20	10	0

Leyendo un Gráfico de Barras

Nombre: **Clave De Respuestas**

Resuelve cada problema.

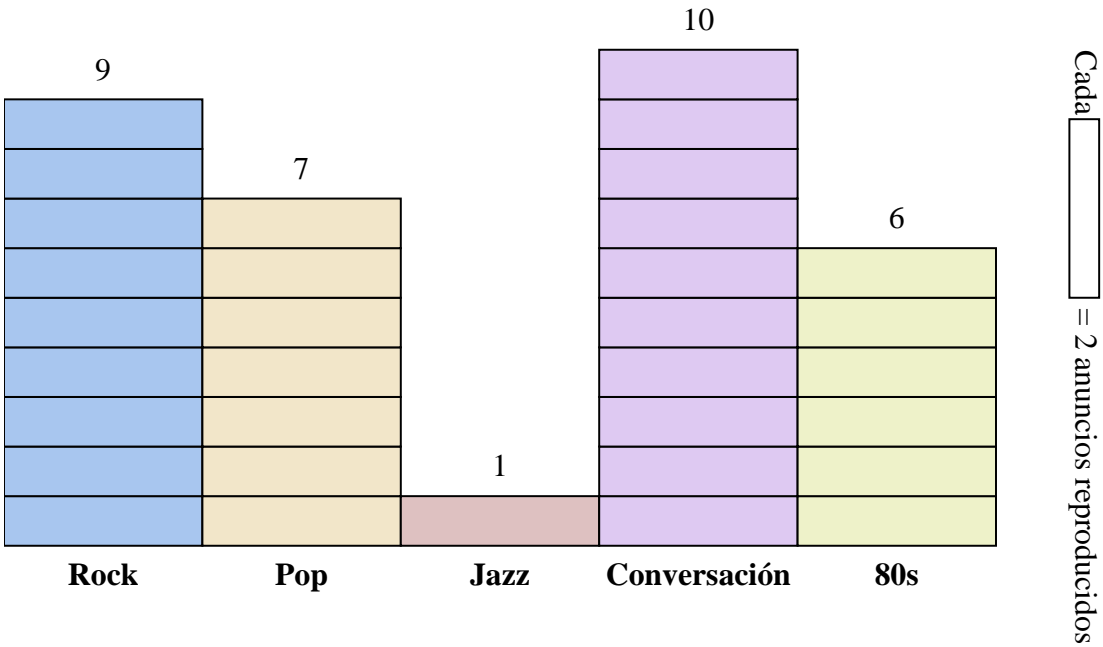

1) ¿Cuántos anuncios más tenía la estación Rock que la estación Pop?

2) ¿Qué estación tenía la mayoría de los anuncios?

3) ¿Qué estación tenía la menor cantidad de anuncios?

4) ¿Cuál es el número total de anuncios en todas las estaciones?

5) Hubo un menor número de anuncios en la estación Conversación o la estación Jazz?

6) ¿Hubo más anuncios en la estación Jazz o la estación Rock?

7) ¿Qué estación tenía exactamente 14 anuncios?

8) ¿Cuántos anuncios estaban en la estación 80s?

9) ¿Cuál es el número total de anuncios en la estación Conversación y la estación Rock?

10) ¿Cuál es la diferencia en el número de anuncios en la estación 80s y en la estación Pop?

Respuestas

1. **4**
2. **Conversación**
3. **Jazz**
4. **66**
5. **Jazz**
6. **Rock**
7. **Pop**
8. **12**
9. **38**
10. **2**

1-10	90	80	70	60	50	40	30	20	10	0