Ubicación de la Fracción en la Recta Numérica

Nombre:

Determina cuál letra mejor muestra la ubicación de la fracción.

1)

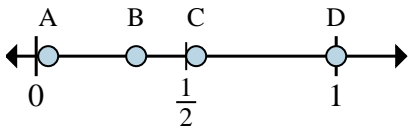

a. ¿Qué letra representa mejor $^{1}/_{3}$

b. ¿Qué letra representa mejor $^{3}/_{3}$

2)

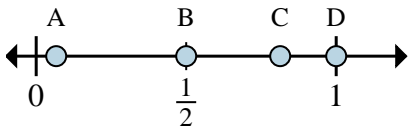

a. ¿Qué letra representa mejor $^{1}/_{2}$

b. ¿Qué letra representa mejor $^{2}/_{2}$

3)

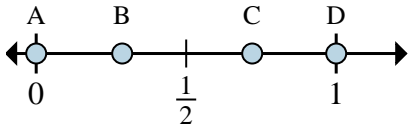

a. ¿Qué letra representa mejor $^{0}/_{6}$

b. ¿Qué letra representa mejor $^{6}/_{6}$

4)

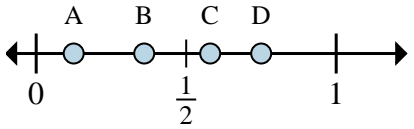

a. ¿Qué letra representa mejor $^{1}/_{8}$

b. ¿Qué letra representa mejor $^{6}/_{8}$

5)

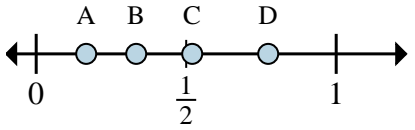

a. ¿Qué letra representa mejor $^{2}/_{6}$

b. ¿Qué letra representa mejor $^{1}/_{6}$

6)

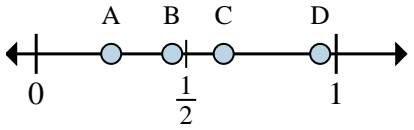

a. ¿Qué letra representa mejor $^{5}/_{8}$

b. ¿Qué letra representa mejor $^{2}/_{8}$

7)

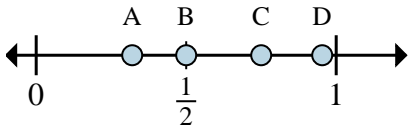

a. ¿Qué letra representa mejor $^{3}/_{4}$

b. ¿Qué letra representa mejor $^{2}/_{4}$

8)

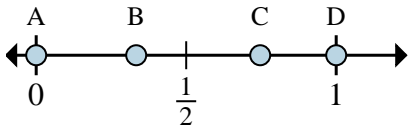

a. ¿Qué letra representa mejor $^{0}/_{6}$

b. ¿Qué letra representa mejor $^{6}/_{6}$

Respuestas

1. ____ ____
2. ____ ____
3. ____ ____
4. ____ ____
5. ____ ____
6. ____ ____
7. ____ ____
8. ____ ____

1-8	88	75	63	50	38	25	13	0

Ubicación de la Fracción en la Recta Numérica Nombre: **Clave De Respuestas**

Determina cuál letra mejor muestra la ubicación de la fracción.

1)

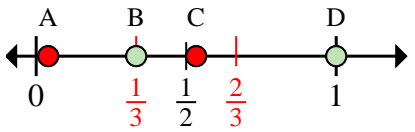

a. ¿Qué letra representa mejor $^{1}/_{3}$

b. ¿Qué letra representa mejor $^{3}/_{3}$

2)

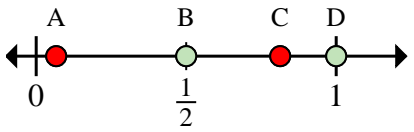

a. ¿Qué letra representa mejor $^{1}/_{2}$

b. ¿Qué letra representa mejor $^{2}/_{2}$

3)

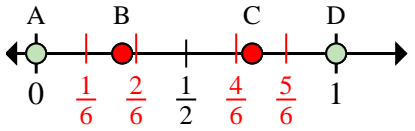

a. ¿Qué letra representa mejor $^{0}/_{6}$

b. ¿Qué letra representa mejor $^{6}/_{6}$

4)

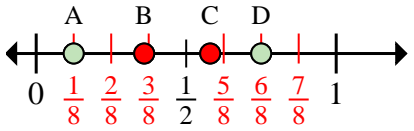

a. ¿Qué letra representa mejor $^{1}/_{8}$

b. ¿Qué letra representa mejor $^{6}/_{8}$

5)

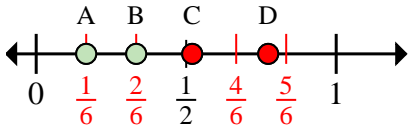

a. ¿Qué letra representa mejor $^{2}/_{6}$

b. ¿Qué letra representa mejor $^{1}/_{6}$

6)

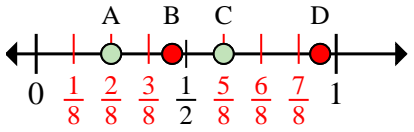

a. ¿Qué letra representa mejor $^{5}/_{8}$

b. ¿Qué letra representa mejor $^{2}/_{8}$

7)

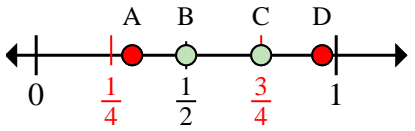

a. ¿Qué letra representa mejor $^{3}/_{4}$

b. ¿Qué letra representa mejor $^{2}/_{4}$

8)

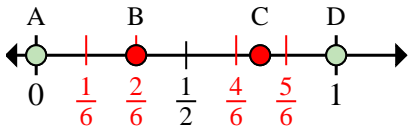

a. ¿Qué letra representa mejor $^{0}/_{6}$

b. ¿Qué letra representa mejor $^{6}/_{6}$

Respuestas

1.	B	D
2.	B	D
3.	A	D
4.	A	D
5.	B	A
6.	C	A
7.	C	B
8.	A	D

1-8	88	75	63	50	38	25	13	0

Ubicación de la Fracción en la Recta Numérica Nombre:

Determina cuál letra mejor muestra la ubicación de la fracción.

1)

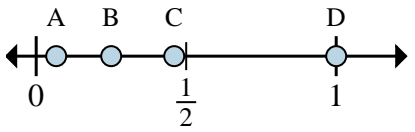

a. ¿Qué letra representa mejor $^{4}/_{4}$

b. ¿Qué letra representa mejor $^{1}/_{4}$

2)

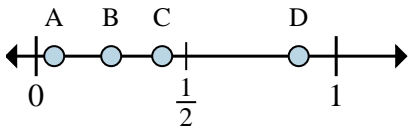

a. ¿Qué letra representa mejor $^{7}/_{8}$

b. ¿Qué letra representa mejor $^{2}/_{8}$

3)

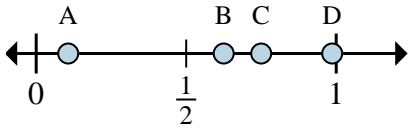

a. ¿Qué letra representa mejor $^{5}/_{8}$

b. ¿Qué letra representa mejor $^{6}/_{8}$

4)

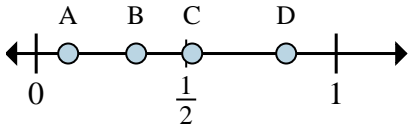

a. ¿Qué letra representa mejor $^{5}/_{6}$

b. ¿Qué letra representa mejor $^{2}/_{6}$

5)

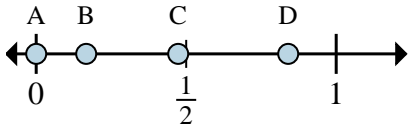

a. ¿Qué letra representa mejor $^{0}/_{6}$

b. ¿Qué letra representa mejor $^{1}/_{6}$

6)

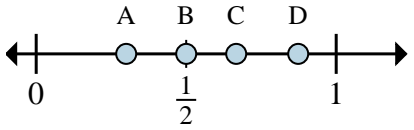

a. ¿Qué letra representa mejor $^{3}/_{6}$

b. ¿Qué letra representa mejor $^{4}/_{6}$

7)

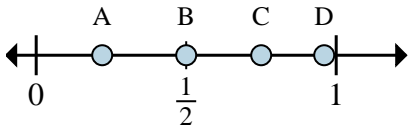

a. ¿Qué letra representa mejor $^{3}/_{4}$

b. ¿Qué letra representa mejor $^{2}/_{4}$

8)

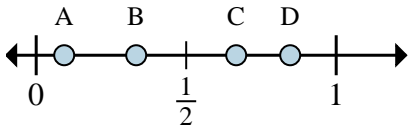

a. ¿Qué letra representa mejor $^{2}/_{3}$

b. ¿Qué letra representa mejor $^{1}/_{3}$

Respuestas

1. ____ ____
2. ____ ____
3. ____ ____
4. ____ ____
5. ____ ____
6. ____ ____
7. ____ ____
8. ____ ____

1-8	88	75	63	50	38	25	13	0

Determina cuál letra mejor muestra la ubicación de la fracción.

1)

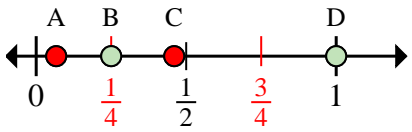

a. ¿Qué letra representa mejor $^{4}/_{4}$

b. ¿Qué letra representa mejor $^{1}/_{4}$

2)

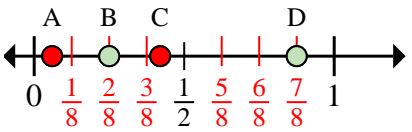

a. ¿Qué letra representa mejor $^{7}/_{8}$

b. ¿Qué letra representa mejor $^{2}/_{8}$

3)

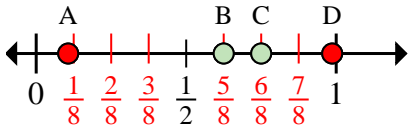

a. ¿Qué letra representa mejor $^{5}/_{8}$

b. ¿Qué letra representa mejor $^{6}/_{8}$

4)

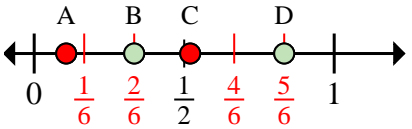

a. ¿Qué letra representa mejor $^{5}/_{6}$

b. ¿Qué letra representa mejor $^{2}/_{6}$

5)

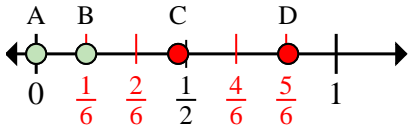

a. ¿Qué letra representa mejor $^{0}/_{6}$

b. ¿Qué letra representa mejor $^{1}/_{6}$

6)

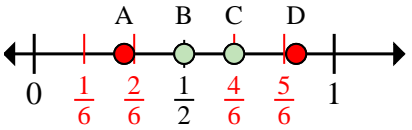

a. ¿Qué letra representa mejor $^{3}/_{6}$

b. ¿Qué letra representa mejor $^{4}/_{6}$

7)

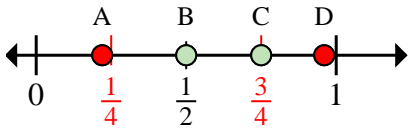

a. ¿Qué letra representa mejor $^{3}/_{4}$

b. ¿Qué letra representa mejor $^{2}/_{4}$

8)

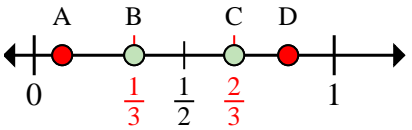

a. ¿Qué letra representa mejor $^{2}/_{3}$

b. ¿Qué letra representa mejor $^{1}/_{3}$

Respuestas

1.	D	B
2.	D	B
3.	B	C
4.	D	B
5.	A	B
6.	B	C
7.	C	B
8.	C	B

1-8	88	75	63	50	38	25	13	0

Ubicación de la Fracción en la Recta Numérica

Nombre:

Determina cuál letra mejor muestra la ubicación de la fracción.

1)

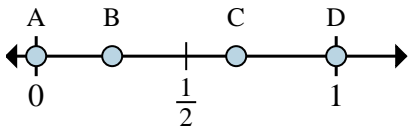

a. ¿Qué letra representa mejor $^{0}/_{3}$

b. ¿Qué letra representa mejor $^{2}/_{3}$

2)

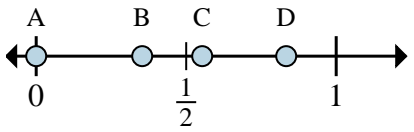

a. ¿Qué letra representa mejor $^{0}/_{6}$

b. ¿Qué letra representa mejor $^{5}/_{6}$

3)

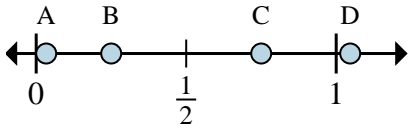

a. ¿Qué letra representa mejor $^{3}/_{4}$

b. ¿Qué letra representa mejor $^{1}/_{4}$

4)

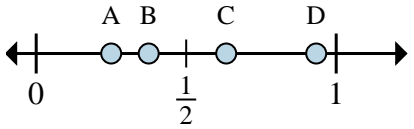

a. ¿Qué letra representa mejor $^{2}/_{8}$

b. ¿Qué letra representa mejor $^{3}/_{8}$

5)

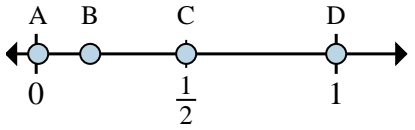

a. ¿Qué letra representa mejor $^{2}/_{4}$

b. ¿Qué letra representa mejor $^{4}/_{4}$

6)

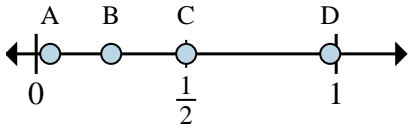

a. ¿Qué letra representa mejor $^{1}/_{4}$

b. ¿Qué letra representa mejor $^{2}/_{4}$

7)

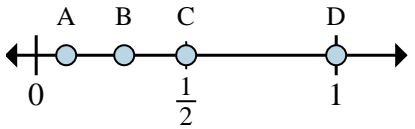

a. ¿Qué letra representa mejor $^{1}/_{2}$

b. ¿Qué letra representa mejor $^{2}/_{2}$

8)

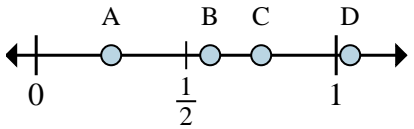

a. ¿Qué letra representa mejor $^{1}/_{4}$

b. ¿Qué letra representa mejor $^{3}/_{4}$

Respuestas

1. ____ ____
2. ____ ____
3. ____ ____
4. ____ ____
5. ____ ____
6. ____ ____
7. ____ ____
8. ____ ____

1-8	88	75	63	50	38	25	13	0

Determina cuál letra mejor muestra la ubicación de la fracción.

1)

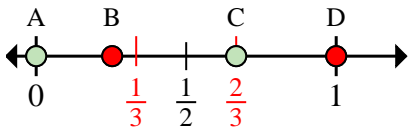

a. ¿Qué letra representa mejor $^{0}/_{3}$

b. ¿Qué letra representa mejor $^{2}/_{3}$

2)

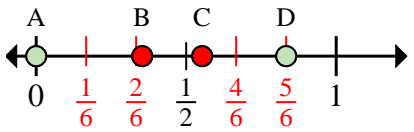

a. ¿Qué letra representa mejor $^{0}/_{6}$

b. ¿Qué letra representa mejor $^{5}/_{6}$

3)

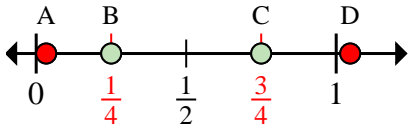

a. ¿Qué letra representa mejor $^{3}/_{4}$

b. ¿Qué letra representa mejor $^{1}/_{4}$

4)

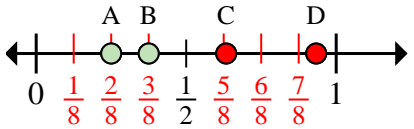

a. ¿Qué letra representa mejor $^{2}/_{8}$

b. ¿Qué letra representa mejor $^{3}/_{8}$

5)

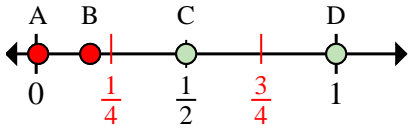

a. ¿Qué letra representa mejor $^{2}/_{4}$

b. ¿Qué letra representa mejor $^{4}/_{4}$

6)

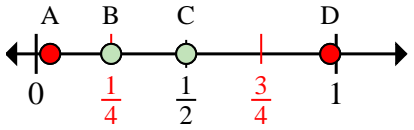

a. ¿Qué letra representa mejor $^{1}/_{4}$

b. ¿Qué letra representa mejor $^{2}/_{4}$

7)

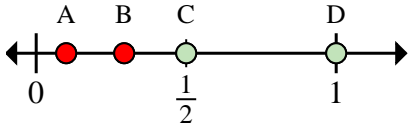

a. ¿Qué letra representa mejor $^{1}/_{2}$

b. ¿Qué letra representa mejor $^{2}/_{2}$

8)

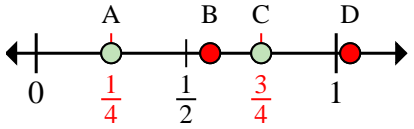

a. ¿Qué letra representa mejor $^{1}/_{4}$

b. ¿Qué letra representa mejor $^{3}/_{4}$

Respuestas

1.	A	C
2.	A	D
3.	C	B
4.	A	B
5.	C	D
6.	B	C
7.	C	D
8.	A	C

1-8	88	75	63	50	38	25	13	0

Ubicación de la Fracción en la Recta Numérica Nombre:

Determina cuál letra mejor muestra la ubicación de la fracción.

1)

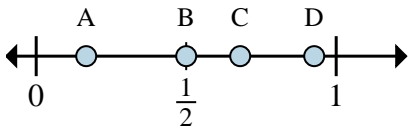

a. ¿Qué letra representa mejor $^{1}/_{6}$

b. ¿Qué letra representa mejor $^{3}/_{6}$

2)

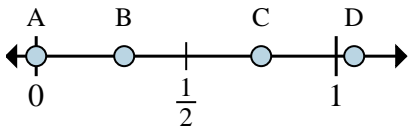

a. ¿Qué letra representa mejor $^{0}/_{4}$

b. ¿Qué letra representa mejor $^{3}/_{4}$

3)

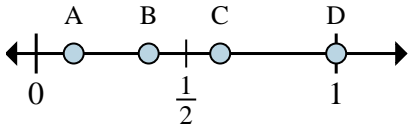

a. ¿Qué letra representa mejor $^{1}/_{8}$

b. ¿Qué letra representa mejor $^{3}/_{8}$

4)

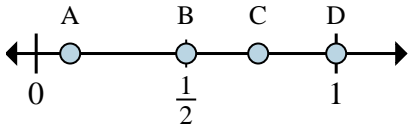

a. ¿Qué letra representa mejor $^{2}/_{2}$

b. ¿Qué letra representa mejor $^{1}/_{2}$

5)

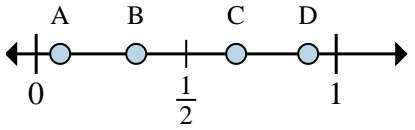

a. ¿Qué letra representa mejor $^{1}/_{3}$

b. ¿Qué letra representa mejor $^{2}/_{3}$

6)

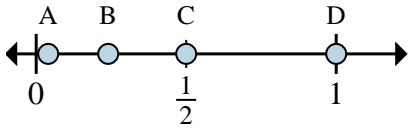

a. ¿Qué letra representa mejor $^{2}/_{2}$

b. ¿Qué letra representa mejor $^{1}/_{2}$

7)

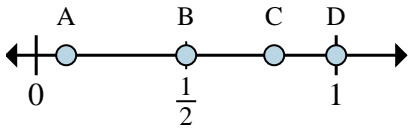

a. ¿Qué letra representa mejor $^{1}/_{2}$

b. ¿Qué letra representa mejor $^{2}/_{2}$

8)

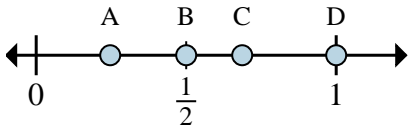

a. ¿Qué letra representa mejor $^{1}/_{2}$

b. ¿Qué letra representa mejor $^{2}/_{2}$

Respuestas

1. ____ ____
2. ____ ____
3. ____ ____
4. ____ ____
5. ____ ____
6. ____ ____
7. ____ ____
8. ____ ____

1-8	88	75	63	50	38	25	13	0

Determina cuál letra mejor muestra la ubicación de la fracción.

1)

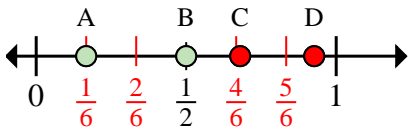

a. ¿Qué letra representa mejor $^{1}/_{6}$

b. ¿Qué letra representa mejor $^{3}/_{6}$

2)

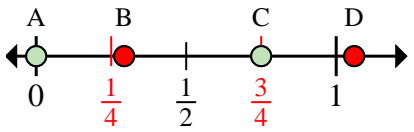

a. ¿Qué letra representa mejor $^{0}/_{4}$

b. ¿Qué letra representa mejor $^{3}/_{4}$

3)

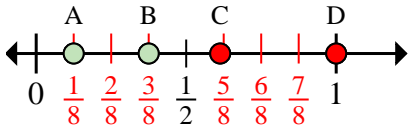

a. ¿Qué letra representa mejor $^{1}/_{8}$

b. ¿Qué letra representa mejor $^{3}/_{8}$

4)

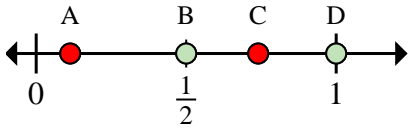

a. ¿Qué letra representa mejor $^{2}/_{2}$

b. ¿Qué letra representa mejor $^{1}/_{2}$

5)

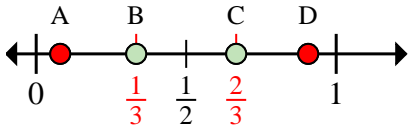

a. ¿Qué letra representa mejor $^{1}/_{3}$

b. ¿Qué letra representa mejor $^{2}/_{3}$

6)

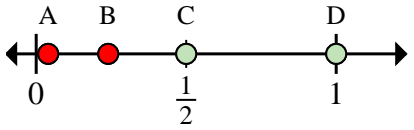

a. ¿Qué letra representa mejor $^{2}/_{2}$

b. ¿Qué letra representa mejor $^{1}/_{2}$

7)

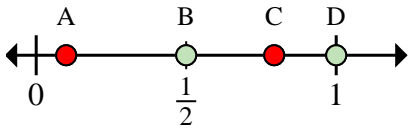

a. ¿Qué letra representa mejor $^{1}/_{2}$

b. ¿Qué letra representa mejor $^{2}/_{2}$

8)

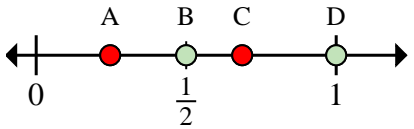

a. ¿Qué letra representa mejor $^{1}/_{2}$

b. ¿Qué letra representa mejor $^{2}/_{2}$

Respuestas

1.	A	B
2.	A	C
3.	A	B
4.	D	B
5.	B	C
6.	D	C
7.	B	D
8.	B	D

1-8	88	75	63	50	38	25	13	0

Ubicación de la Fracción en la Recta Numérica

Nombre:

Determina cuál letra mejor muestra la ubicación de la fracción.

1)

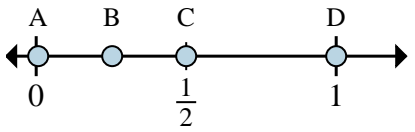

a. ¿Qué letra representa mejor $^{6}/_{6}$

b. ¿Qué letra representa mejor $^{3}/_{6}$

2)

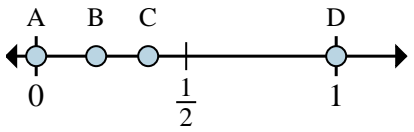

a. ¿Qué letra representa mejor $^{0}/_{2}$

b. ¿Qué letra representa mejor $^{2}/_{2}$

3)

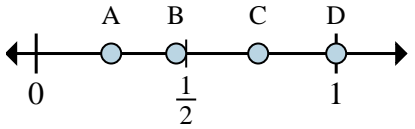

a. ¿Qué letra representa mejor $^{1}/_{4}$

b. ¿Qué letra representa mejor $^{4}/_{4}$

4)

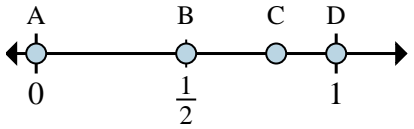

a. ¿Qué letra representa mejor $^{0}/_{3}$

b. ¿Qué letra representa mejor $^{3}/_{3}$

5)

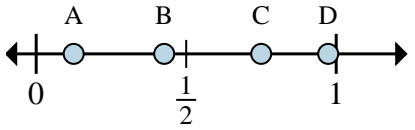

a. ¿Qué letra representa mejor $^{1}/_{8}$

b. ¿Qué letra representa mejor $^{6}/_{8}$

6)

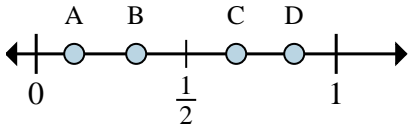

a. ¿Qué letra representa mejor $^{2}/_{3}$

b. ¿Qué letra representa mejor $^{1}/_{3}$

7)

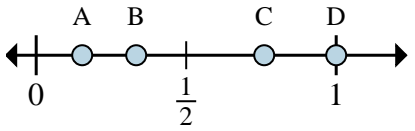

a. ¿Qué letra representa mejor $^{1}/_{3}$

b. ¿Qué letra representa mejor $^{3}/_{3}$

8)

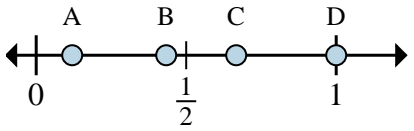

a. ¿Qué letra representa mejor $^{3}/_{3}$

b. ¿Qué letra representa mejor $^{2}/_{3}$

Respuestas

1. ____ ____
2. ____ ____
3. ____ ____
4. ____ ____
5. ____ ____
6. ____ ____
7. ____ ____
8. ____ ____

1-8	88	75	63	50	38	25	13	0

Determina cuál letra mejor muestra la ubicación de la fracción.

1)

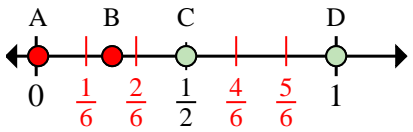

a. ¿Qué letra representa mejor $^{6}/_{6}$

b. ¿Qué letra representa mejor $^{3}/_{6}$

2)

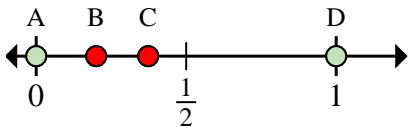

a. ¿Qué letra representa mejor $^{0}/_{2}$

b. ¿Qué letra representa mejor $^{2}/_{2}$

3)

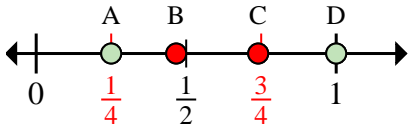

a. ¿Qué letra representa mejor $^{1}/_{4}$

b. ¿Qué letra representa mejor $^{4}/_{4}$

4)

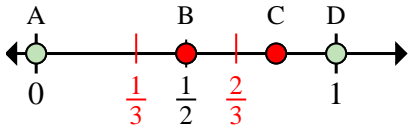

a. ¿Qué letra representa mejor $^{0}/_{3}$

b. ¿Qué letra representa mejor $^{3}/_{3}$

5)

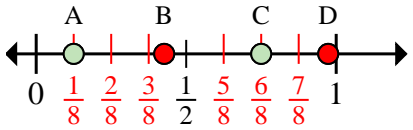

a. ¿Qué letra representa mejor $^{1}/_{8}$

b. ¿Qué letra representa mejor $^{6}/_{8}$

6)

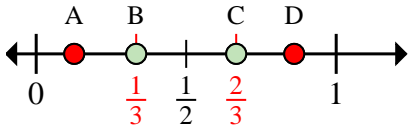

a. ¿Qué letra representa mejor $^{2}/_{3}$

b. ¿Qué letra representa mejor $^{1}/_{3}$

7)

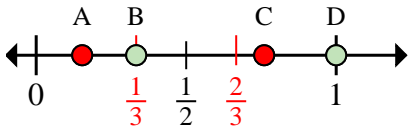

a. ¿Qué letra representa mejor $^{1}/_{3}$

b. ¿Qué letra representa mejor $^{3}/_{3}$

8)

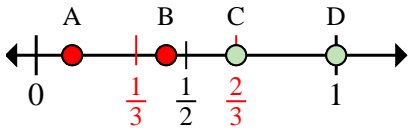

a. ¿Qué letra representa mejor $^{3}/_{3}$

b. ¿Qué letra representa mejor $^{2}/_{3}$

Respuestas

1.	D	C
2.	A	D
3.	A	D
4.	A	D
5.	A	C
6.	C	B
7.	B	D
8.	D	C

1-8	88	75	63	50	38	25	13	0

Ubicación de la Fracción en la Recta Numérica Nombre:

Determina cuál letra mejor muestra la ubicación de la fracción.

1)

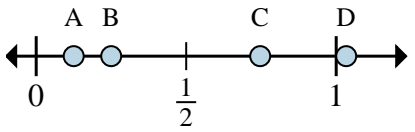

a. ¿Qué letra representa mejor $^{1}/_{8}$

b. ¿Qué letra representa mejor $^{2}/_{8}$

2)

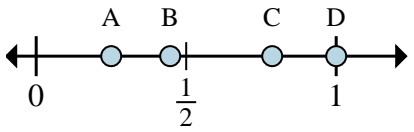

a. ¿Qué letra representa mejor $^{4}/_{4}$

b. ¿Qué letra representa mejor $^{1}/_{4}$

3)

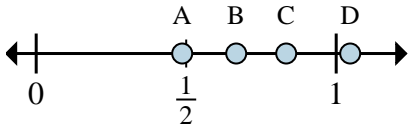

a. ¿Qué letra representa mejor $^{5}/_{6}$

b. ¿Qué letra representa mejor $^{4}/_{6}$

4)

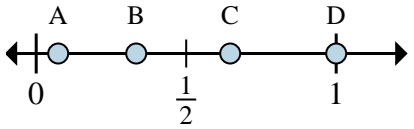

a. ¿Qué letra representa mejor $^{3}/_{3}$

b. ¿Qué letra representa mejor $^{1}/_{3}$

5)

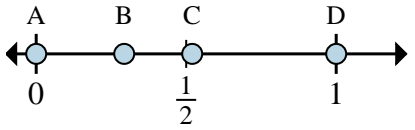

a. ¿Qué letra representa mejor $^{0}/_{2}$

b. ¿Qué letra representa mejor $^{2}/_{2}$

6)

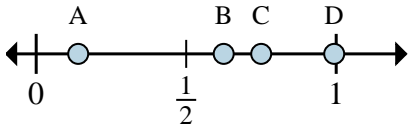

a. ¿Qué letra representa mejor $^{6}/_{8}$

b. ¿Qué letra representa mejor $^{5}/_{8}$

7)

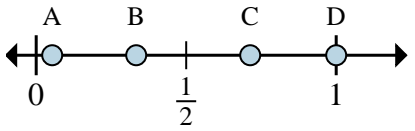

a. ¿Qué letra representa mejor $^{1}/_{3}$

b. ¿Qué letra representa mejor $^{3}/_{3}$

8)

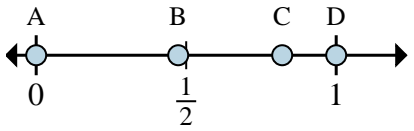

a. ¿Qué letra representa mejor $^{0}/_{2}$

b. ¿Qué letra representa mejor $^{2}/_{2}$

Respuestas

1. ____ ____
2. ____ ____
3. ____ ____
4. ____ ____
5. ____ ____
6. ____ ____
7. ____ ____
8. ____ ____

1-8	88	75	63	50	38	25	13	0

Determina cuál letra mejor muestra la ubicación de la fracción.

1)

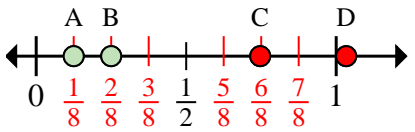

a. ¿Qué letra representa mejor $^{1}/_{8}$

b. ¿Qué letra representa mejor $^{2}/_{8}$

2)

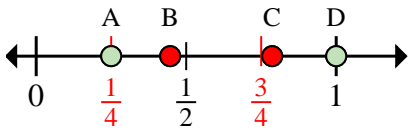

a. ¿Qué letra representa mejor $^{4}/_{4}$

b. ¿Qué letra representa mejor $^{1}/_{4}$

3)

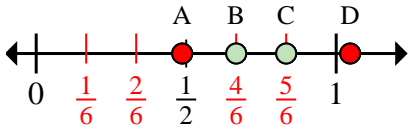

a. ¿Qué letra representa mejor $^{5}/_{6}$

b. ¿Qué letra representa mejor $^{4}/_{6}$

4)

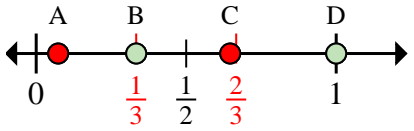

a. ¿Qué letra representa mejor $^{3}/_{3}$

b. ¿Qué letra representa mejor $^{1}/_{3}$

5)

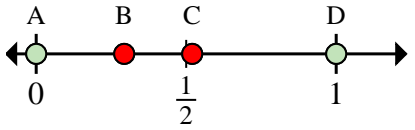

a. ¿Qué letra representa mejor $^{0}/_{2}$

b. ¿Qué letra representa mejor $^{2}/_{2}$

6)

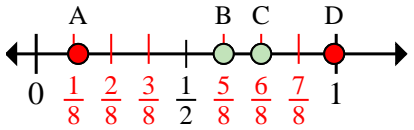

a. ¿Qué letra representa mejor $^{6}/_{8}$

b. ¿Qué letra representa mejor $^{5}/_{8}$

7)

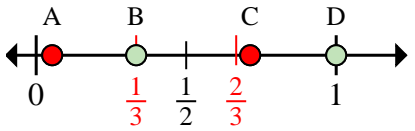

a. ¿Qué letra representa mejor $^{1}/_{3}$

b. ¿Qué letra representa mejor $^{3}/_{3}$

8)

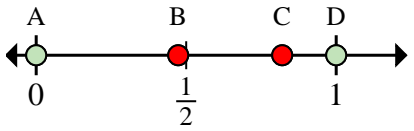

a. ¿Qué letra representa mejor $^{0}/_{2}$

b. ¿Qué letra representa mejor $^{2}/_{2}$

Respuestas

1.	A	B
2.	D	A
3.	C	B
4.	D	B
5.	A	D
6.	C	B
7.	B	D
8.	A	D

1-8	88	75	63	50	38	25	13	0

Ubicación de la Fracción en la Recta Numérica Nombre:

Determina cuál letra mejor muestra la ubicación de la fracción.

1)

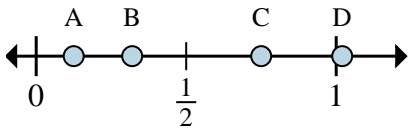

a. ¿Qué letra representa mejor $^{1}/_{8}$

b. ¿Qué letra representa mejor $^{6}/_{8}$

2)

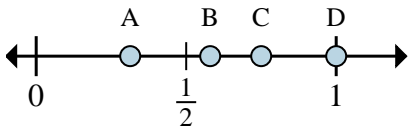

a. ¿Qué letra representa mejor $^{3}/_{4}$

b. ¿Qué letra representa mejor $^{4}/_{4}$

3)

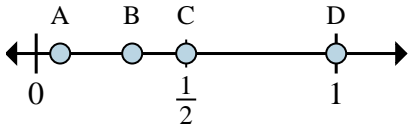

a. ¿Qué letra representa mejor $^{8}/_{8}$

b. ¿Qué letra representa mejor $^{4}/_{8}$

4)

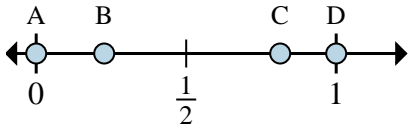

a. ¿Qué letra representa mejor $^{0}/_{2}$

b. ¿Qué letra representa mejor $^{2}/_{2}$

5)

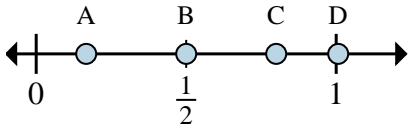

a. ¿Qué letra representa mejor $^{1}/_{6}$

b. ¿Qué letra representa mejor $^{3}/_{6}$

6)

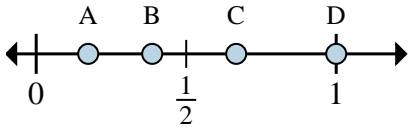

a. ¿Qué letra representa mejor $^{2}/_{3}$

b. ¿Qué letra representa mejor $^{3}/_{3}$

7)

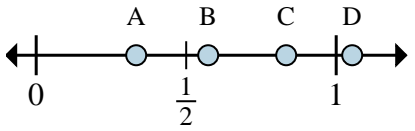

a. ¿Qué letra representa mejor $^{5}/_{6}$

b. ¿Qué letra representa mejor $^{2}/_{6}$

8)

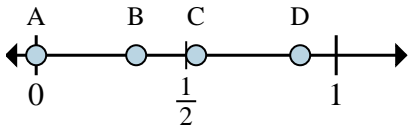

a. ¿Qué letra representa mejor $^{0}/_{3}$

b. ¿Qué letra representa mejor $^{1}/_{3}$

Respuestas

1. ____ ____
2. ____ ____
3. ____ ____
4. ____ ____
5. ____ ____
6. ____ ____
7. ____ ____
8. ____ ____

1-8	88	75	63	50	38	25	13	0

Determina cuál letra mejor muestra la ubicación de la fracción.

1)

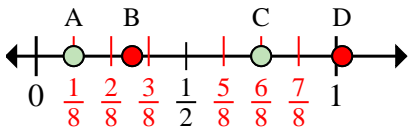

a. ¿Qué letra representa mejor $^{1}/_{8}$

b. ¿Qué letra representa mejor $^{6}/_{8}$

2)

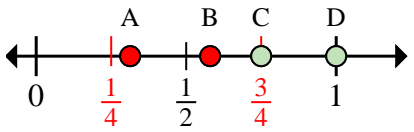

a. ¿Qué letra representa mejor $^{3}/_{4}$

b. ¿Qué letra representa mejor $^{4}/_{4}$

3)

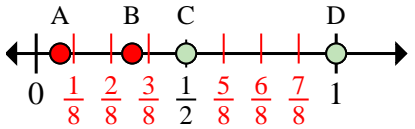

a. ¿Qué letra representa mejor $^{8}/_{8}$

b. ¿Qué letra representa mejor $^{4}/_{8}$

4)

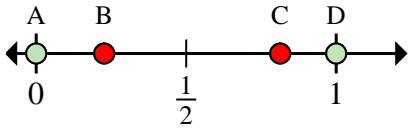

a. ¿Qué letra representa mejor $^{0}/_{2}$

b. ¿Qué letra representa mejor $^{2}/_{2}$

5)

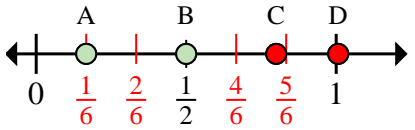

a. ¿Qué letra representa mejor $^{1}/_{6}$

b. ¿Qué letra representa mejor $^{3}/_{6}$

6)

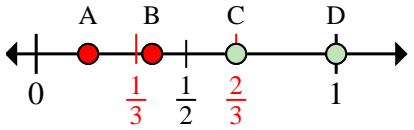

a. ¿Qué letra representa mejor $^{2}/_{3}$

b. ¿Qué letra representa mejor $^{3}/_{3}$

7)

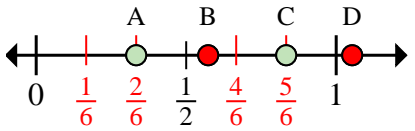

a. ¿Qué letra representa mejor $^{5}/_{6}$

b. ¿Qué letra representa mejor $^{2}/_{6}$

8)

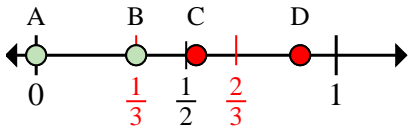

a. ¿Qué letra representa mejor $^{0}/_{3}$

b. ¿Qué letra representa mejor $^{1}/_{3}$

Respuestas

1.	A	C
2.	C	D
3.	D	C
4.	A	D
5.	A	B
6.	C	D
7.	C	A
8.	A	B

1-8	88	75	63	50	38	25	13	0

Ubicación de la Fracción en la Recta Numérica Nombre:

Determina cuál letra mejor muestra la ubicación de la fracción.

1)

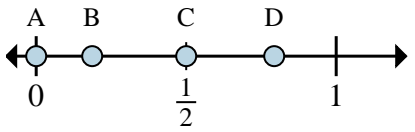

a. ¿Qué letra representa mejor $^{0}/_{2}$

b. ¿Qué letra representa mejor $^{1}/_{2}$

2)

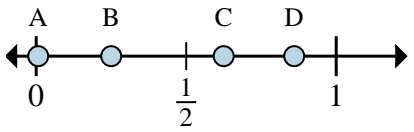

a. ¿Qué letra representa mejor $^{2}/_{8}$

b. ¿Qué letra representa mejor $^{5}/_{8}$

3)

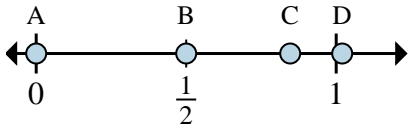

a. ¿Qué letra representa mejor $^{0}/_{6}$

b. ¿Qué letra representa mejor $^{3}/_{6}$

4)

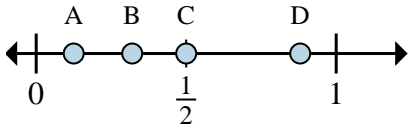

a. ¿Qué letra representa mejor $^{1}/_{8}$

b. ¿Qué letra representa mejor $^{4}/_{8}$

5)

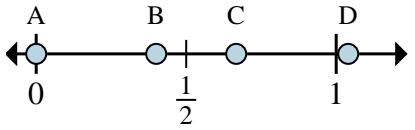

a. ¿Qué letra representa mejor $^{0}/_{3}$

b. ¿Qué letra representa mejor $^{2}/_{3}$

6)

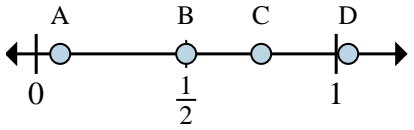

a. ¿Qué letra representa mejor $^{2}/_{4}$

b. ¿Qué letra representa mejor $^{3}/_{4}$

7)

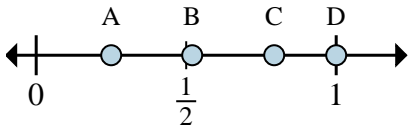

a. ¿Qué letra representa mejor $^{1}/_{4}$

b. ¿Qué letra representa mejor $^{4}/_{4}$

8)

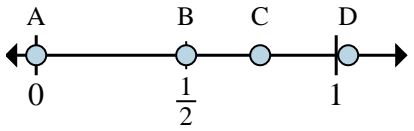

a. ¿Qué letra representa mejor $^{0}/_{2}$

b. ¿Qué letra representa mejor $^{1}/_{2}$

Respuestas

1. ____ ____
2. ____ ____
3. ____ ____
4. ____ ____
5. ____ ____
6. ____ ____
7. ____ ____
8. ____ ____

1-8	88	75	63	50	38	25	13	0

Determina cuál letra mejor muestra la ubicación de la fracción.

1)

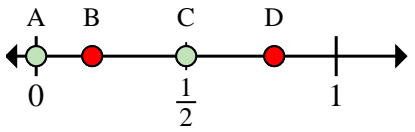

a. ¿Qué letra representa mejor $^{0}/_{2}$

b. ¿Qué letra representa mejor $^{1}/_{2}$

2)

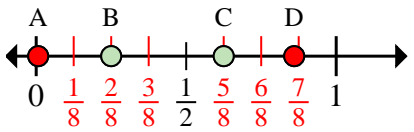

a. ¿Qué letra representa mejor $^{2}/_{8}$

b. ¿Qué letra representa mejor $^{5}/_{8}$

3)

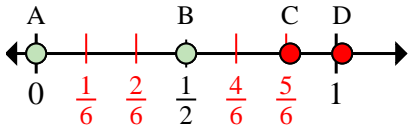

a. ¿Qué letra representa mejor $^{0}/_{6}$

b. ¿Qué letra representa mejor $^{3}/_{6}$

4)

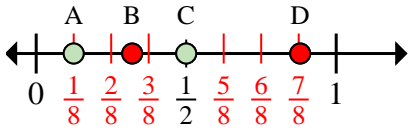

a. ¿Qué letra representa mejor $^{1}/_{8}$

b. ¿Qué letra representa mejor $^{4}/_{8}$

5)

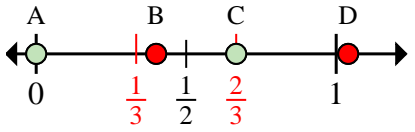

a. ¿Qué letra representa mejor $^{0}/_{3}$

b. ¿Qué letra representa mejor $^{2}/_{3}$

6)

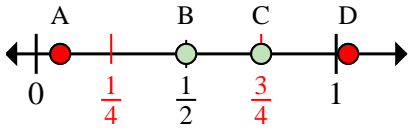

a. ¿Qué letra representa mejor $^{2}/_{4}$

b. ¿Qué letra representa mejor $^{3}/_{4}$

7)

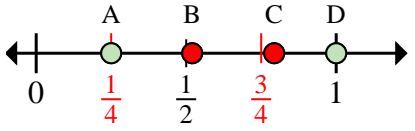

a. ¿Qué letra representa mejor $^{1}/_{4}$

b. ¿Qué letra representa mejor $^{4}/_{4}$

8)

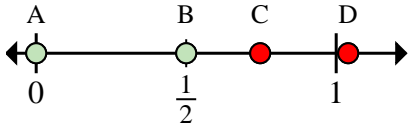

a. ¿Qué letra representa mejor $^{0}/_{2}$

b. ¿Qué letra representa mejor $^{1}/_{2}$

Respuestas

1.	A	C
2.	B	C
3.	A	B
4.	A	C
5.	A	C
6.	B	C
7.	A	D
8.	A	B

1-8	88	75	63	50	38	25	13	0

Ubicación de la Fracción en la Recta Numérica Nombre:

Determina cuál letra mejor muestra la ubicación de la fracción.

1)

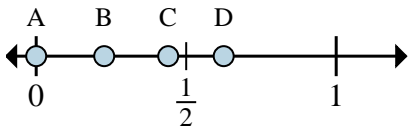

a. ¿Qué letra representa mejor $^{0}/_{8}$

b. ¿Qué letra representa mejor $^{5}/_{8}$

2)

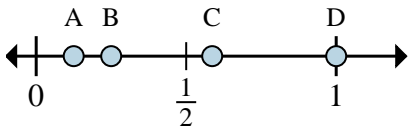

a. ¿Qué letra representa mejor $^{1}/_{8}$

b. ¿Qué letra representa mejor $^{2}/_{8}$

3)

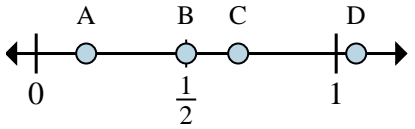

a. ¿Qué letra representa mejor $^{1}/_{6}$

b. ¿Qué letra representa mejor $^{3}/_{6}$

4)

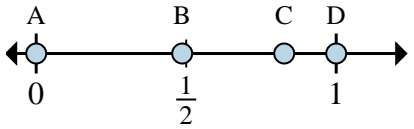

a. ¿Qué letra representa mejor $^{0}/_{2}$

b. ¿Qué letra representa mejor $^{2}/_{2}$

5)

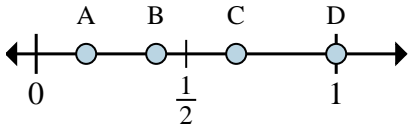

a. ¿Qué letra representa mejor $^{3}/_{3}$

b. ¿Qué letra representa mejor $^{2}/_{3}$

6)

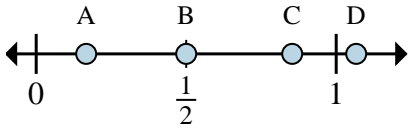

a. ¿Qué letra representa mejor $^{3}/_{6}$

b. ¿Qué letra representa mejor $^{1}/_{6}$

7)

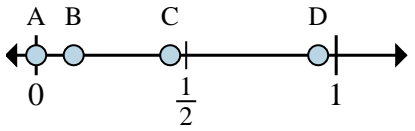

a. ¿Qué letra representa mejor $^{0}/_{8}$

b. ¿Qué letra representa mejor $^{1}/_{8}$

8)

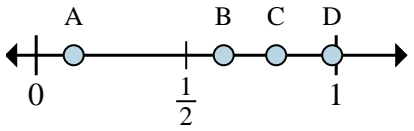

a. ¿Qué letra representa mejor $^{5}/_{8}$

b. ¿Qué letra representa mejor $^{1}/_{8}$

Respuestas

1. ____ ____
2. ____ ____
3. ____ ____
4. ____ ____
5. ____ ____
6. ____ ____
7. ____ ____
8. ____ ____

1-8	88	75	63	50	38	25	13	0

Determina cuál letra mejor muestra la ubicación de la fracción.

1)

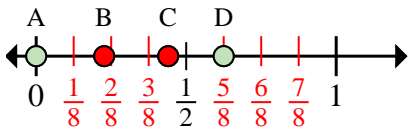

a. ¿Qué letra representa mejor $^{0}/_{8}$

b. ¿Qué letra representa mejor $^{5}/_{8}$

2)

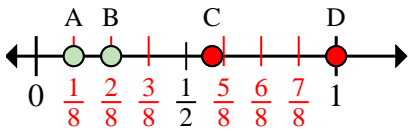

a. ¿Qué letra representa mejor $^{1}/_{8}$

b. ¿Qué letra representa mejor $^{2}/_{8}$

3)

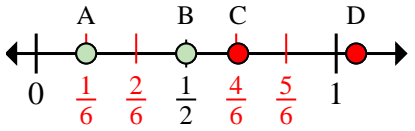

a. ¿Qué letra representa mejor $^{1}/_{6}$

b. ¿Qué letra representa mejor $^{3}/_{6}$

4)

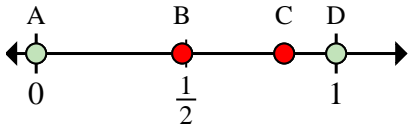

a. ¿Qué letra representa mejor $^{0}/_{2}$

b. ¿Qué letra representa mejor $^{2}/_{2}$

5)

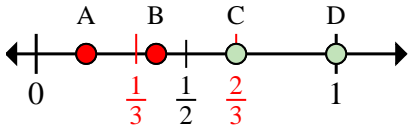

a. ¿Qué letra representa mejor $^{3}/_{3}$

b. ¿Qué letra representa mejor $^{2}/_{3}$

6)

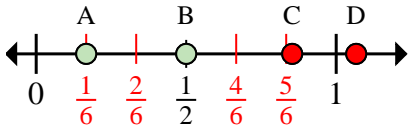

a. ¿Qué letra representa mejor $^{3}/_{6}$

b. ¿Qué letra representa mejor $^{1}/_{6}$

7)

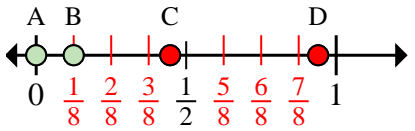

a. ¿Qué letra representa mejor $^{0}/_{8}$

b. ¿Qué letra representa mejor $^{1}/_{8}$

8)

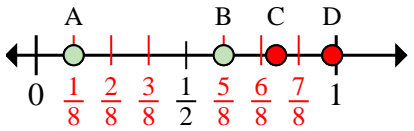

a. ¿Qué letra representa mejor $^{5}/_{8}$

b. ¿Qué letra representa mejor $^{1}/_{8}$

Respuestas

1.	A	D
2.	A	B
3.	A	B
4.	A	D
5.	D	C
6.	B	A
7.	A	B
8.	B	A

1-8	88	75	63	50	38	25	13	0

Ubicación de la Fracción en la Recta Numérica Nombre:

Determina cuál letra mejor muestra la ubicación de la fracción.

1)

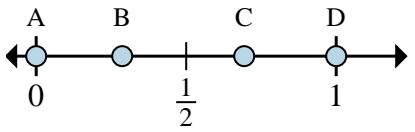

a. ¿Qué letra representa mejor $^{0}/_{2}$

b. ¿Qué letra representa mejor $^{2}/_{2}$

2)

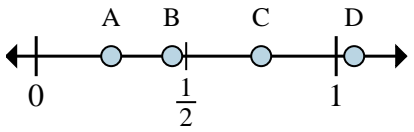

a. ¿Qué letra representa mejor $^{1}/_{4}$

b. ¿Qué letra representa mejor $^{3}/_{4}$

3)

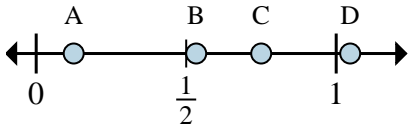

a. ¿Qué letra representa mejor $^{6}/_{8}$

b. ¿Qué letra representa mejor $^{1}/_{8}$

4)

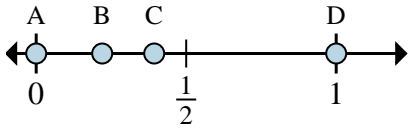

a. ¿Qué letra representa mejor $^{0}/_{2}$

b. ¿Qué letra representa mejor $^{2}/_{2}$

5)

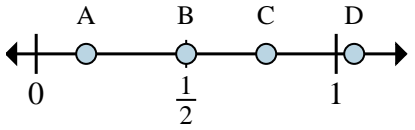

a. ¿Qué letra representa mejor $^{3}/_{6}$

b. ¿Qué letra representa mejor $^{1}/_{6}$

6)

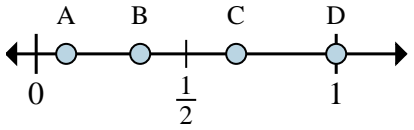

a. ¿Qué letra representa mejor $^{2}/_{3}$

b. ¿Qué letra representa mejor $^{3}/_{3}$

7)

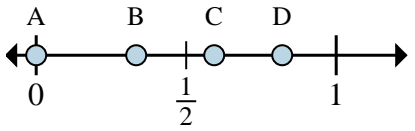

a. ¿Qué letra representa mejor $^{0}/_{3}$

b. ¿Qué letra representa mejor $^{1}/_{3}$

8)

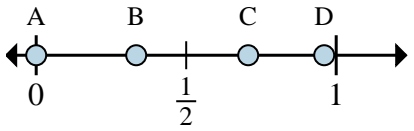

a. ¿Qué letra representa mejor $^{0}/_{6}$

b. ¿Qué letra representa mejor $^{2}/_{6}$

Respuestas

1. ____ ____
2. ____ ____
3. ____ ____
4. ____ ____
5. ____ ____
6. ____ ____
7. ____ ____
8. ____ ____

1-8	88	75	63	50	38	25	13	0

Determina cuál letra mejor muestra la ubicación de la fracción.

1)

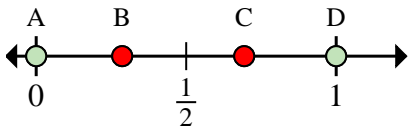

a. ¿Qué letra representa mejor $^{0}/_{2}$

b. ¿Qué letra representa mejor $^{2}/_{2}$

2)

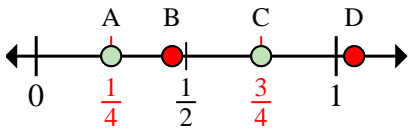

a. ¿Qué letra representa mejor $^{1}/_{4}$

b. ¿Qué letra representa mejor $^{3}/_{4}$

3)

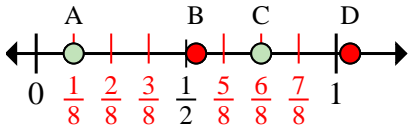

a. ¿Qué letra representa mejor $^{6}/_{8}$

b. ¿Qué letra representa mejor $^{1}/_{8}$

4)

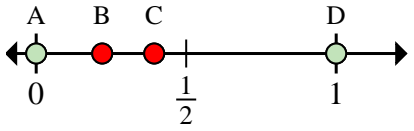

a. ¿Qué letra representa mejor $^{0}/_{2}$

b. ¿Qué letra representa mejor $^{2}/_{2}$

5)

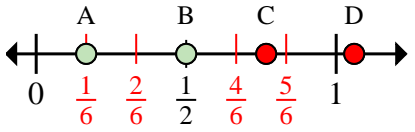

a. ¿Qué letra representa mejor $^{3}/_{6}$

b. ¿Qué letra representa mejor $^{1}/_{6}$

6)

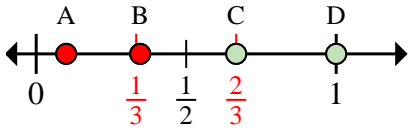

a. ¿Qué letra representa mejor $^{2}/_{3}$

b. ¿Qué letra representa mejor $^{3}/_{3}$

7)

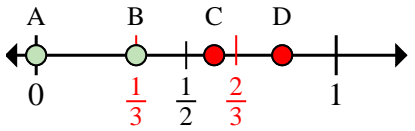

a. ¿Qué letra representa mejor $^{0}/_{3}$

b. ¿Qué letra representa mejor $^{1}/_{3}$

8)

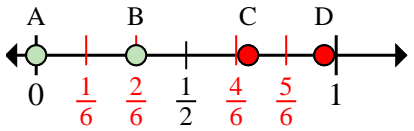

a. ¿Qué letra representa mejor $^{0}/_{6}$

b. ¿Qué letra representa mejor $^{2}/_{6}$

Respuestas

1.	A	D
2.	A	C
3.	C	A
4.	A	D
5.	B	A
6.	C	D
7.	A	B
8.	A	B

1-8	88	75	63	50	38	25	13	0