Determinar que letra completa mejor el patrón.

Respuestas

1. _____
2. _____
3. _____
4. _____
5. _____

1)

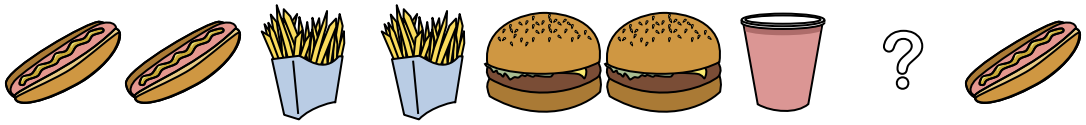

Determinar que letra completa mejor el patrón.

A. 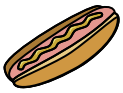 B. 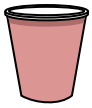 C. 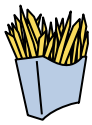 D. 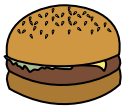

2)

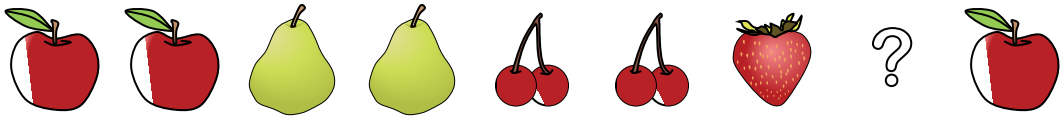

Determinar que letra completa mejor el patrón.

A. 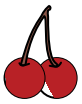 B. 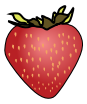 C. 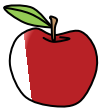 D. 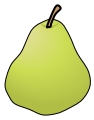

3)

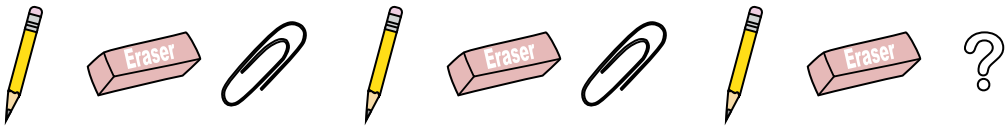

Determinar que letra completa mejor el patrón.

A. 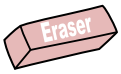

B. 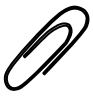 C. 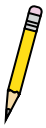 D. 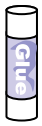

4)

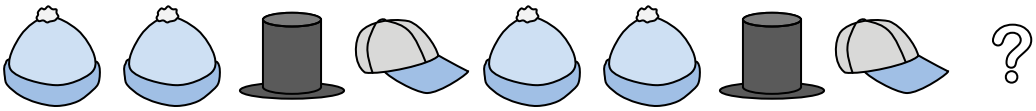

Determinar que letra completa mejor el patrón.

A. 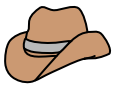 B. 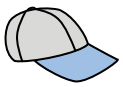 C. 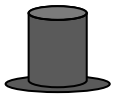 D. 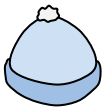

5)

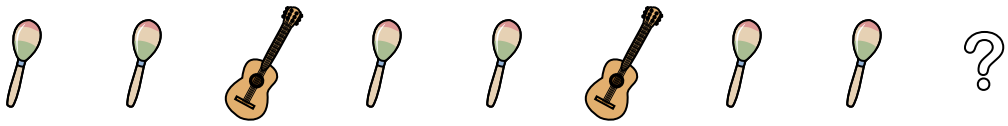

Determinar que letra completa mejor el patrón.

A. 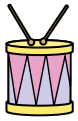 B. 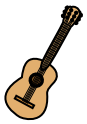 C. 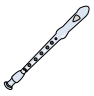 D. 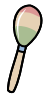

1-5	80	60	40	20	0

Nombre: **Clave De Respuestas**

Determinar que letra completa mejor el patrón.

1)

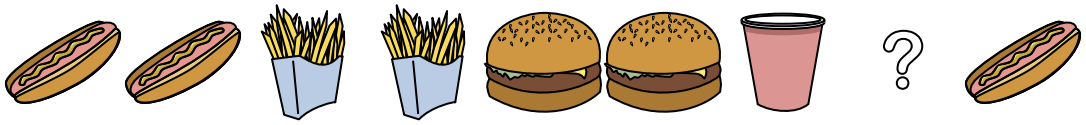

Determinar que letra completa mejor el patrón.

A. 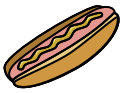 B. 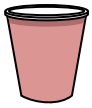 C. 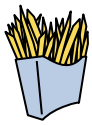 D. 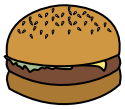

2)

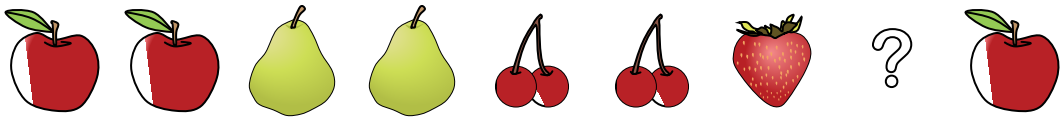

Determinar que letra completa mejor el patrón.

A. 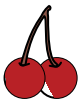 B. 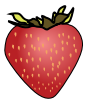 C. 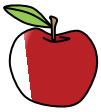 D. 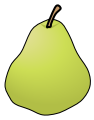

3)

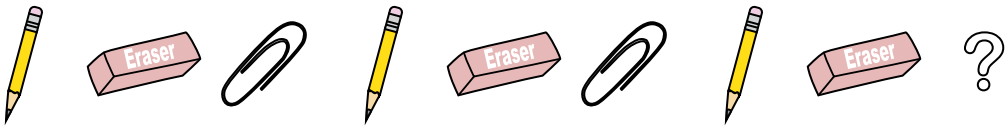

Determinar que letra completa mejor el patrón.

A. 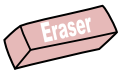

B. 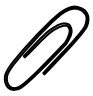 C. 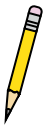 D. 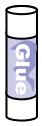

4)

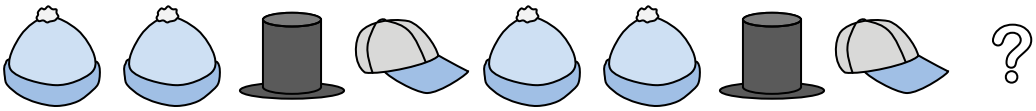

Determinar que letra completa mejor el patrón.

A. 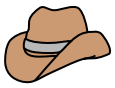 B. 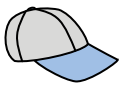 C. 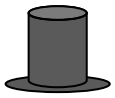 D. 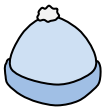

5)

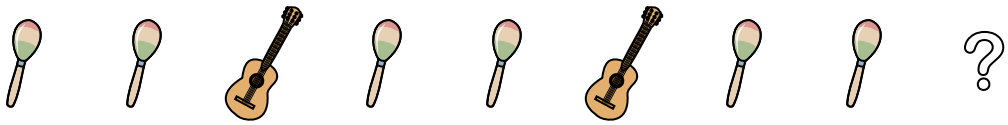

Determinar que letra completa mejor el patrón.

A. 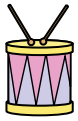 B. 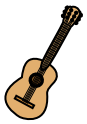 C. 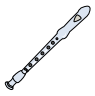 D. 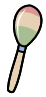

Respuestas

1. **B**
2. **B**
3. **B**
4. **D**
5. **B**

1-5	80	60	40	20	0